Kunskap med FIDGET 1

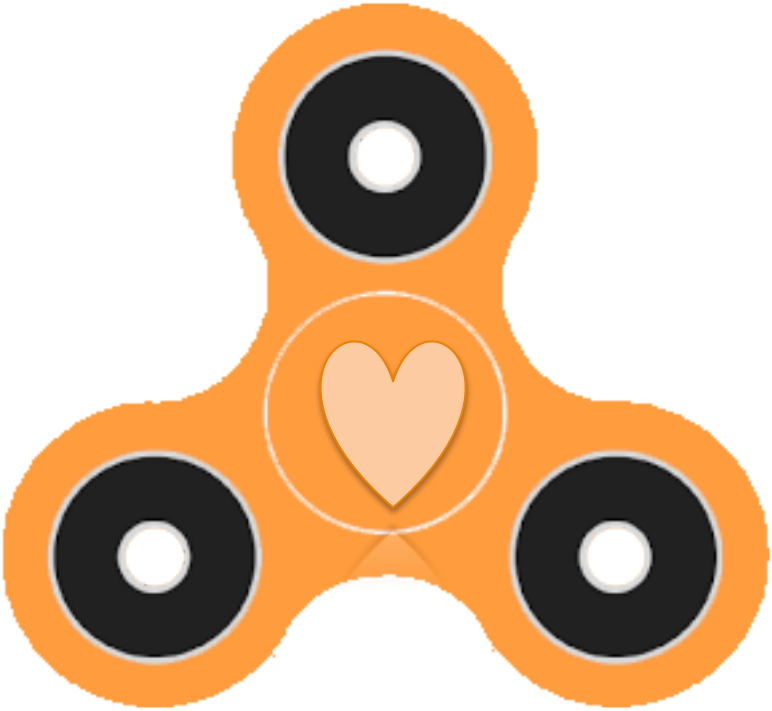

Öppet Klassrum

Fidget-meningar

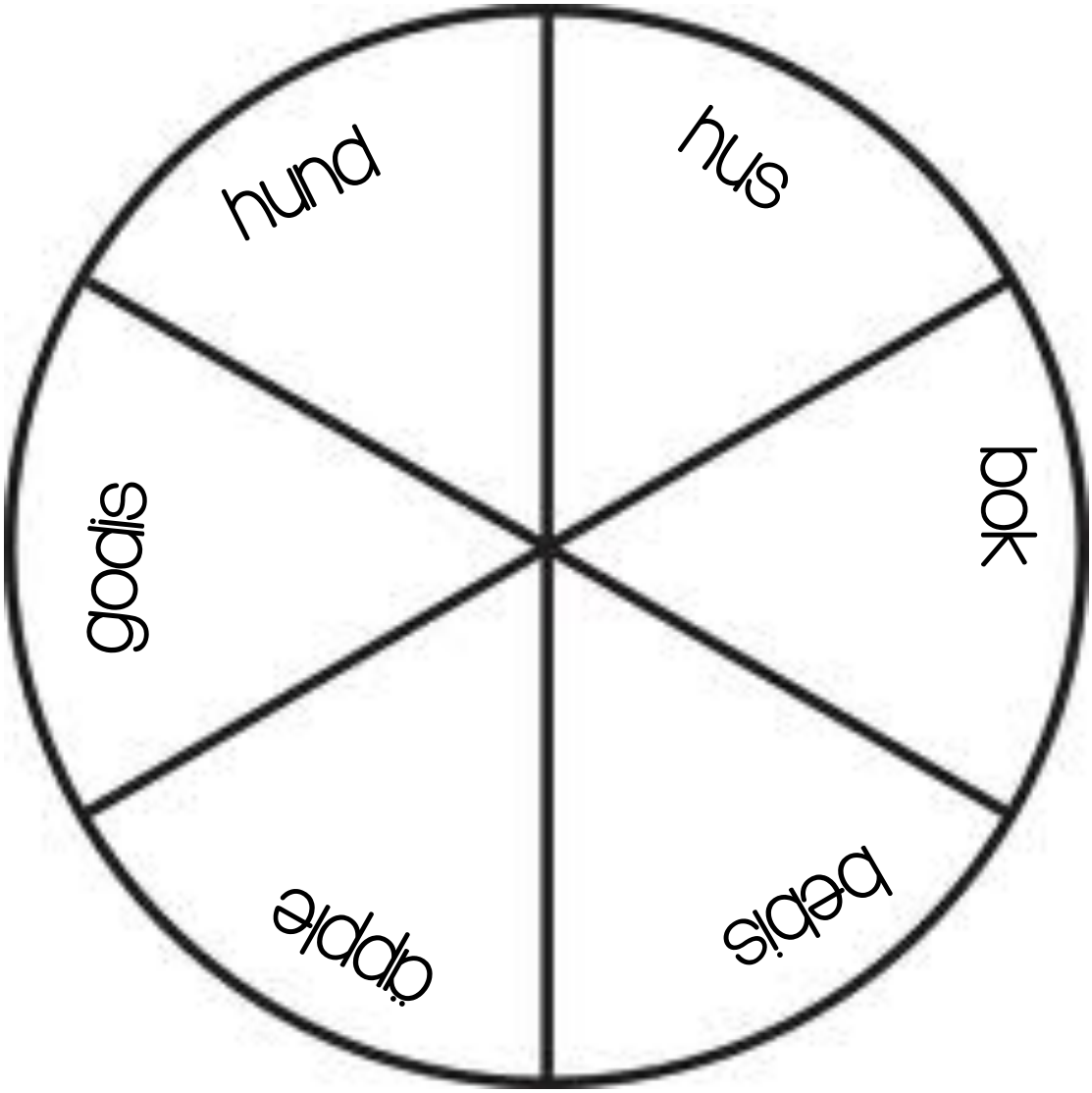

Skriv meningar som innehåller orden som din fidget stannar på.
Kom ihåg stor bokstav och punkt.

_____

_____

_____

Fortsätt skriva meningar i din skrivbok eller på ett skrivpapper.

Öppet Klassrum

Fidget-meningar

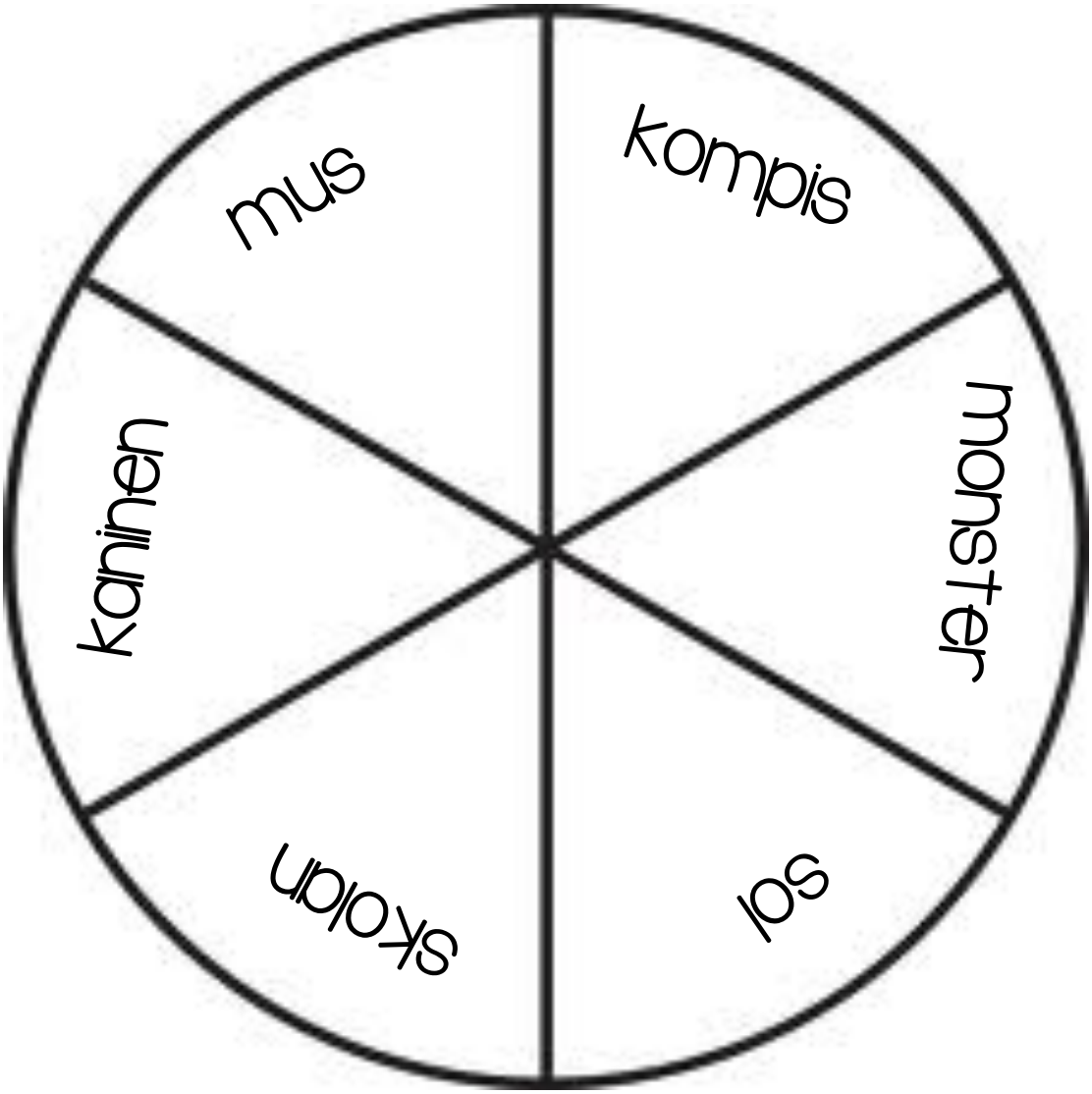

Skriv meningar som innehåller orden som din fidget stannar på.
Kom ihåg stor bokstav och punkt.

_____

_____

_____

Fortsätt skriva meningar i din skrivbok eller på ett skrivpapper

Öppet Klassrum

Fidget-race

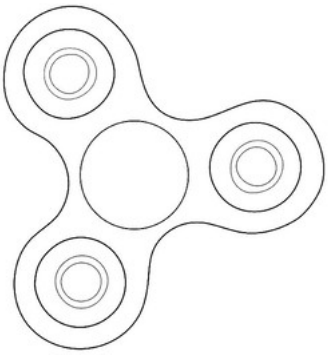

Snurra din fidget. Hur många ord hinner du läsa för en kompis innan din fidget stannar? Din kompis kan hålla räkningen på hur många ord du läser.

en	du	jag	har	ett
som	om	hade	kom	och
har	se	kan	mus	också
hus	katt	bok	hatt	se
båt	sko	orm	apa	ost
ram	natt	det	här	Ros
är	får	val	tåg	Rot
nos	arm	fot	le	få
te	bur	tre	på	tå
må	ko	frö	ön	snö

Öppet Klassrum

Fidget-addition +1

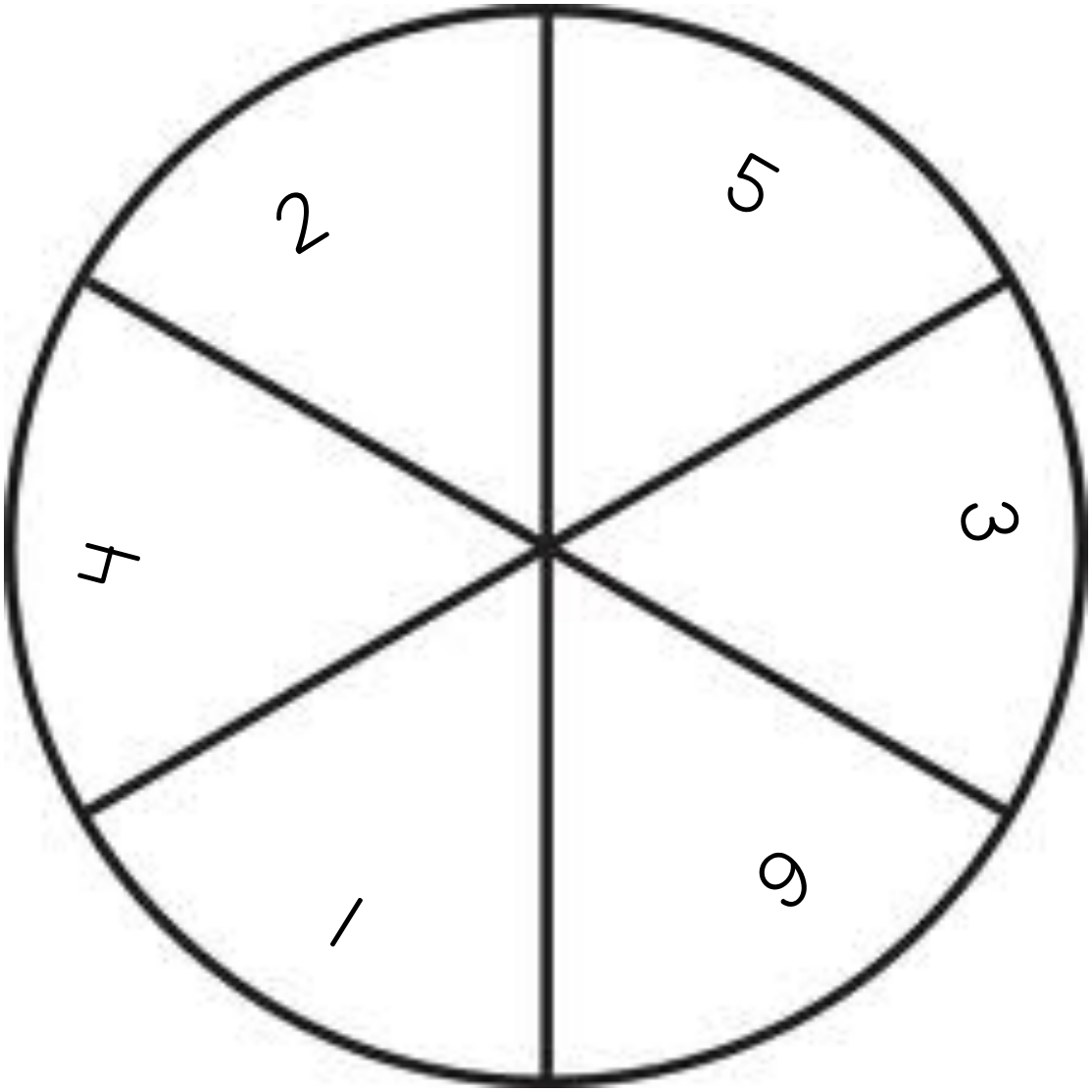

Snurra din fidget och addera med 1, skriv uträkningen nedan.

1 + _____ = _____ 1 + _____ = _____

1 + _____ = _____ 1 + _____ = _____

1 + _____ = _____ 1 + _____ = _____

1 + _____ = _____ 1 + _____ = _____

Öppet Klassrum

Fidget-addition +2

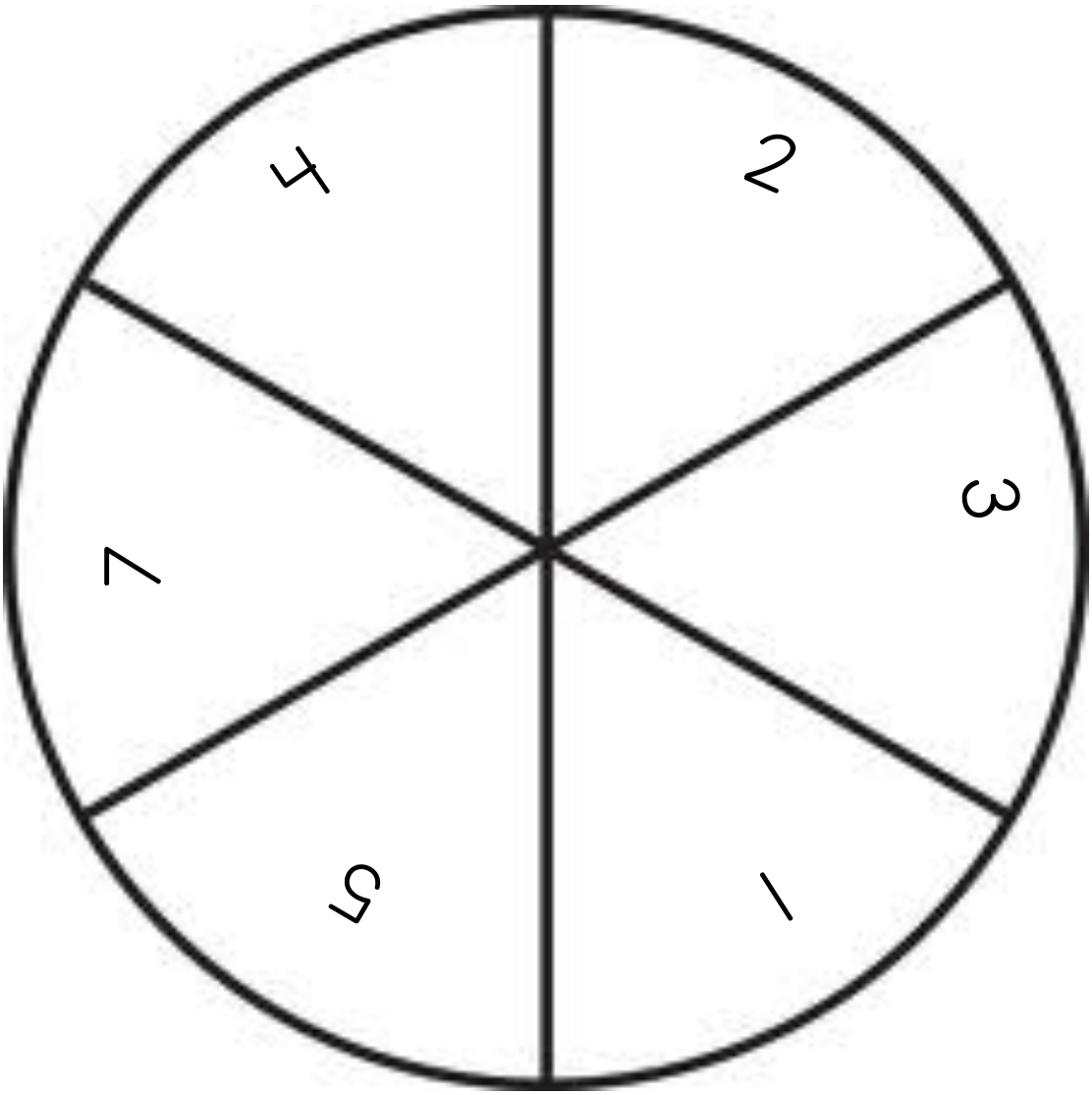

Snurra din fidget och addera med 2 skriv uträkningen nedan.

2 + _____ = _____ 2 + _____ = _____

2+ _____ = _____ 2 + _____ = _____

2 + _____ = _____ 2 + _____ = _____

2+ _____ = _____ 2 + _____ = _____

Öppet Klassrum

Fidget- tiokompisar

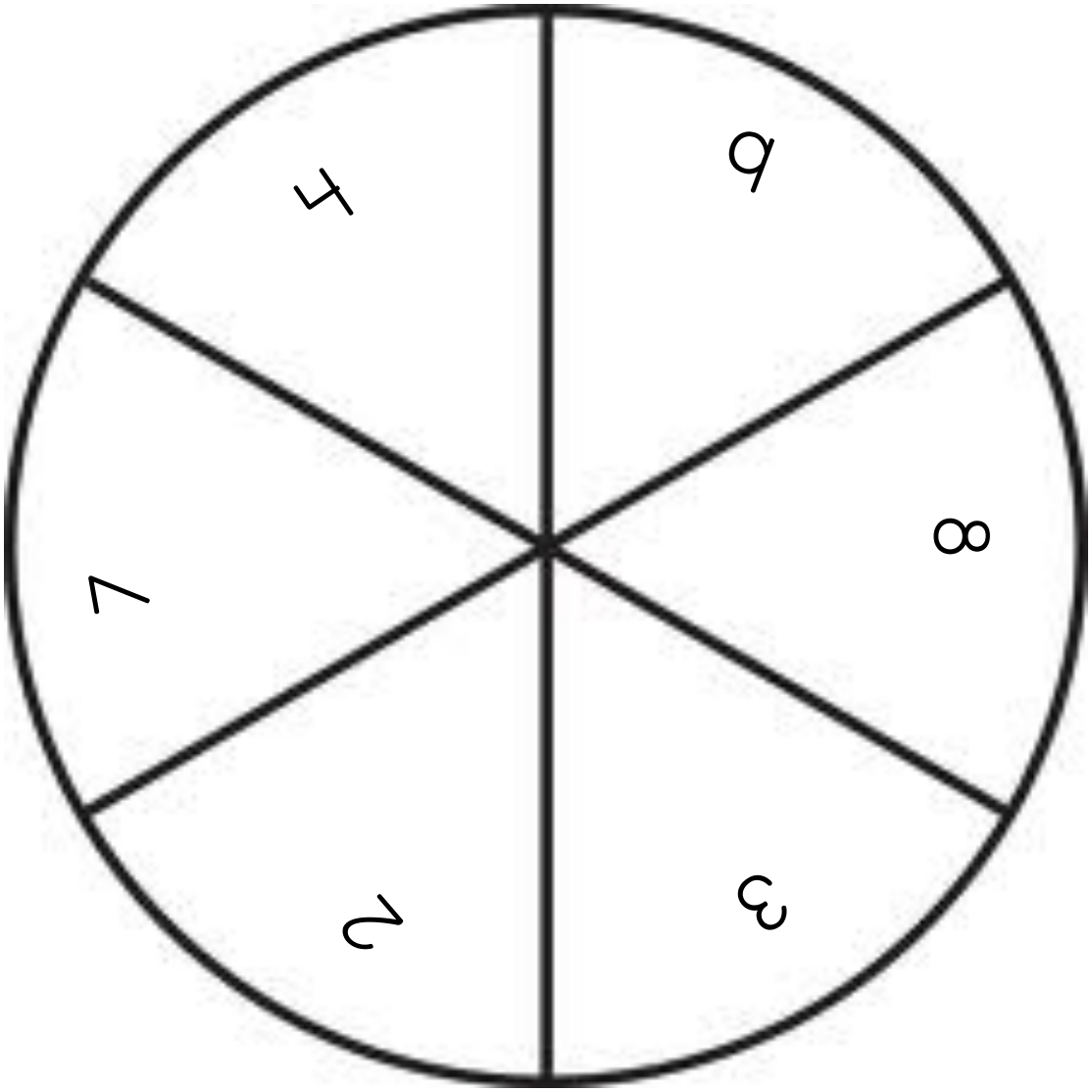

Snurra din fidget och addera för att summan ska bli 10.

____ + ____ = 10

____ + ____ = 10

____ + ____ = 10

____ + ____ = 10

____ + ____ = 10

____ + ____ = 10

____ + ____ = 10

____ + ____ = 10

Öppet Klassrum

Fidget- geometri

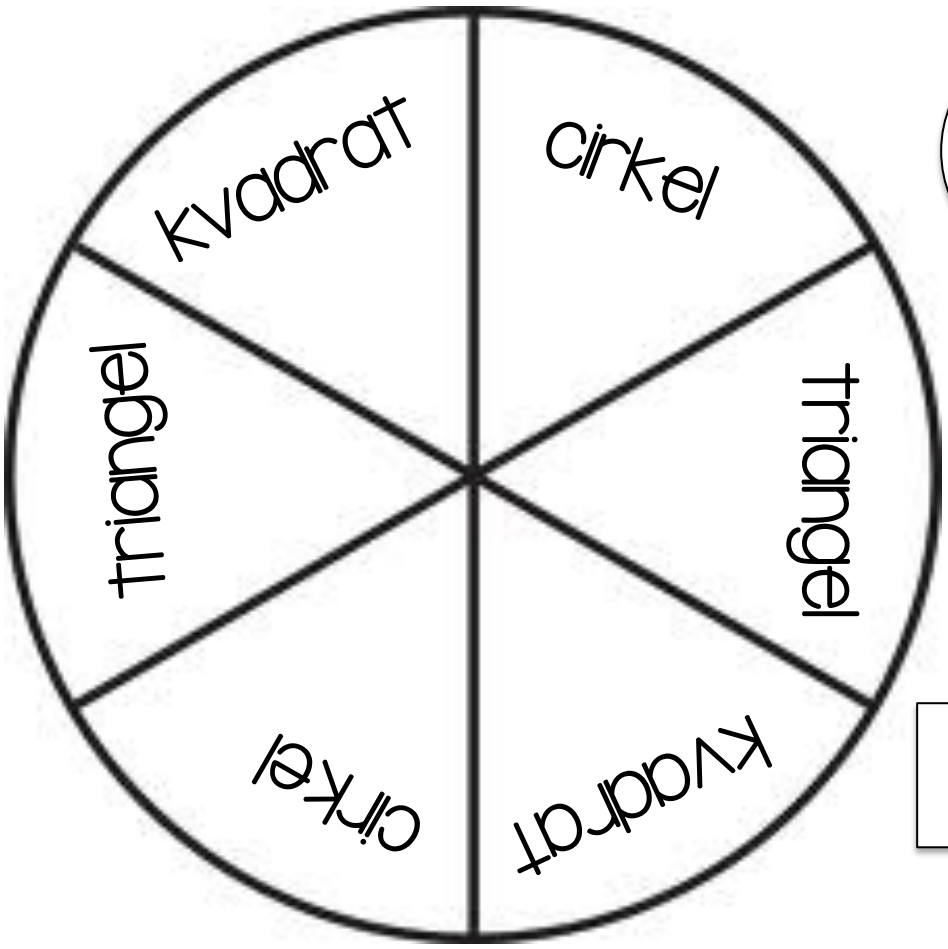

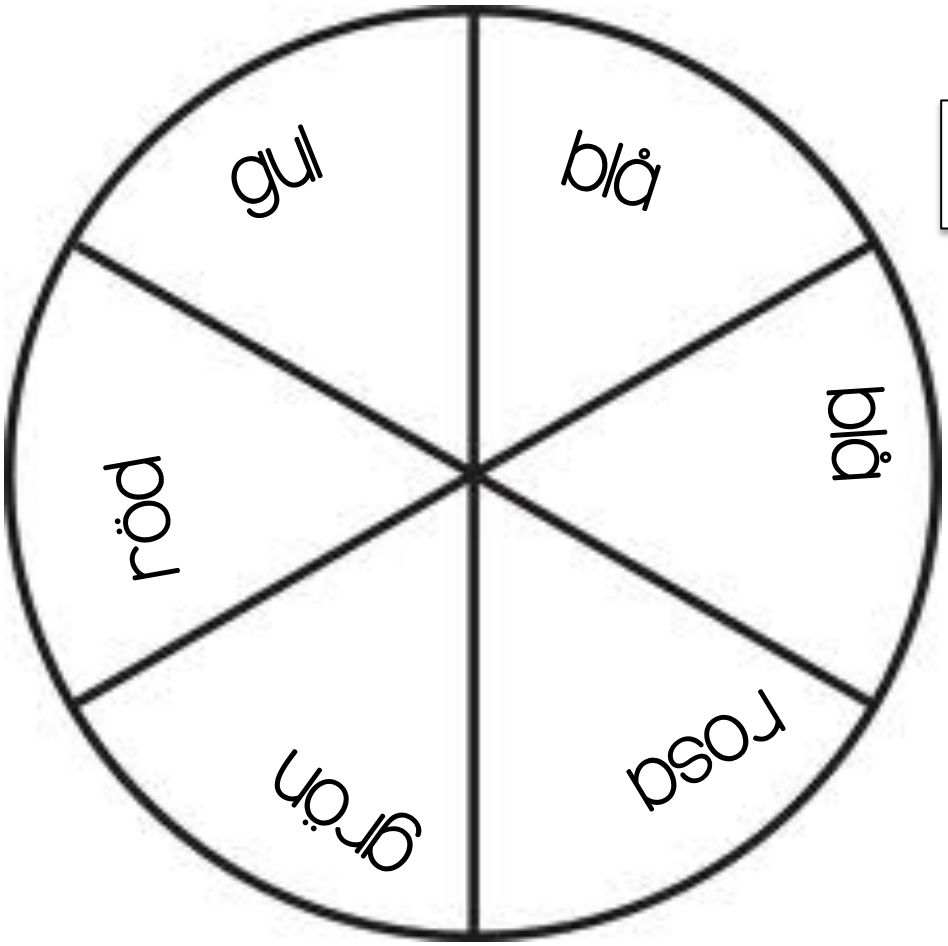

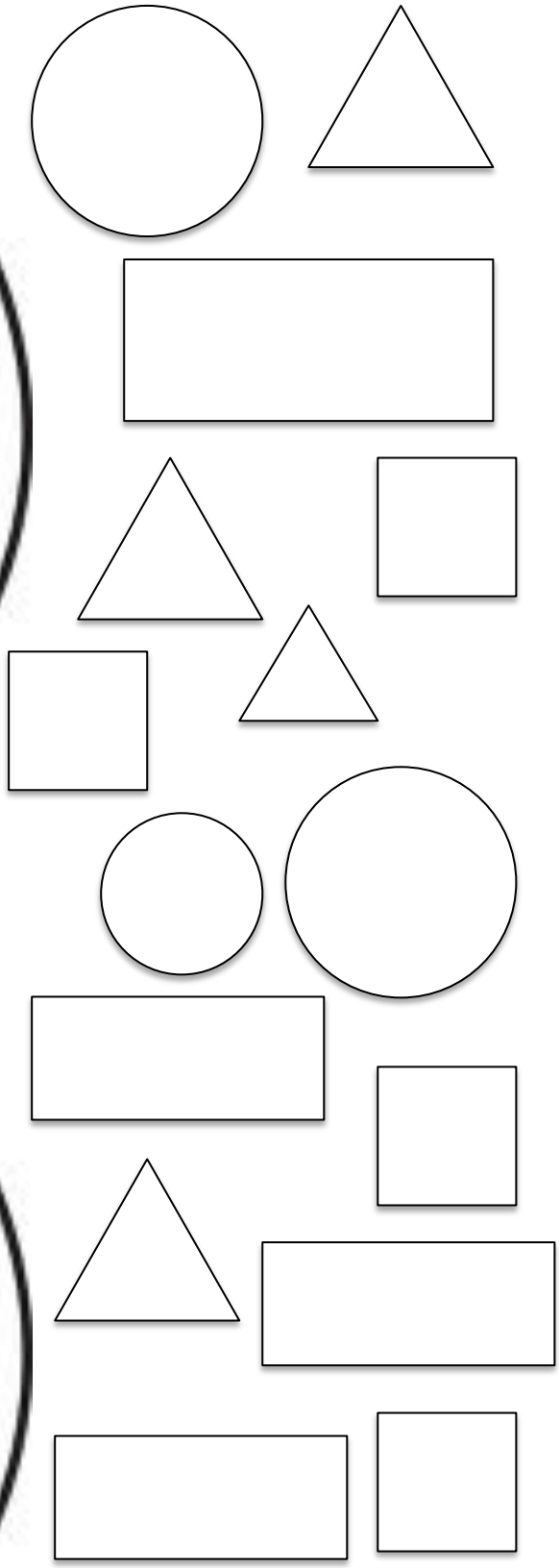

Snurra din fidget en gång i varje cirkel. Färglägg figurerna.

Öppet Klassrum

Fidget- frukter

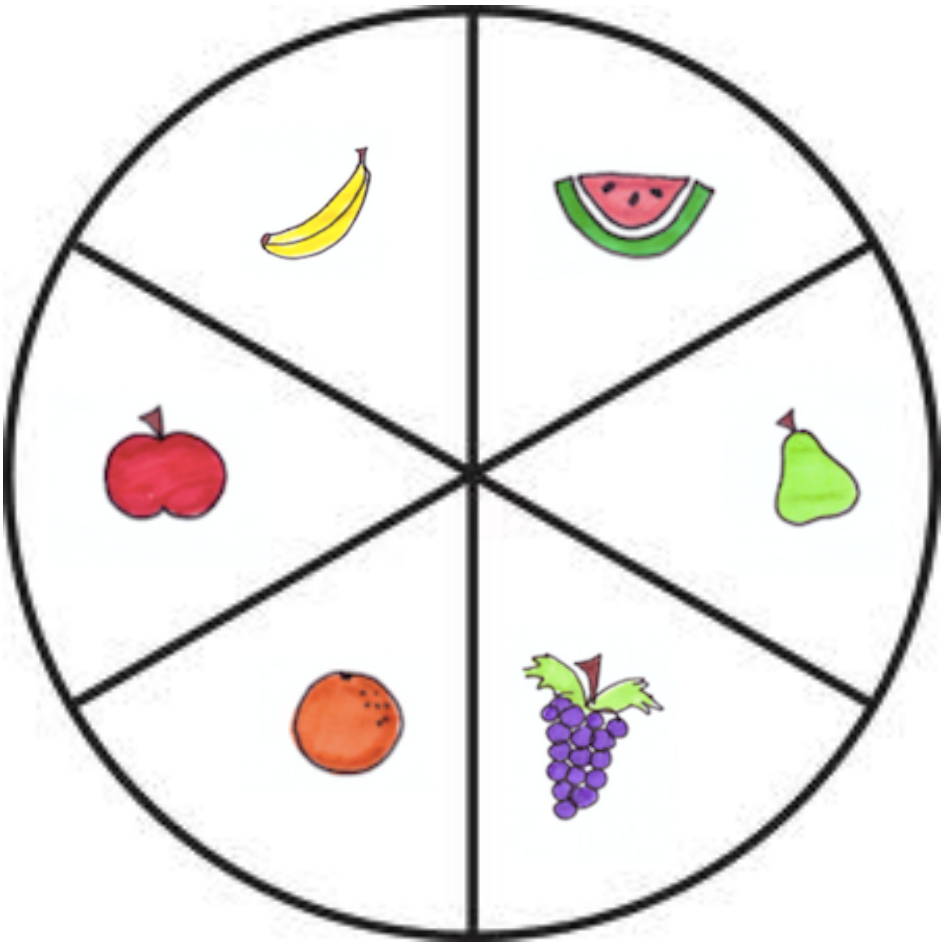

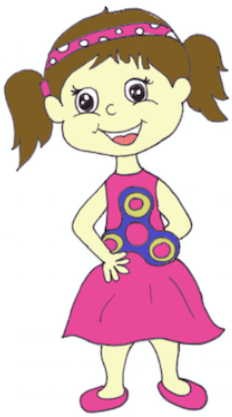

Fanny ska äta frukt! Vilka äter hon?
Snurra din fidget 10 gånger och färglägg rutan vid frukten som din fidget pekar på. Svara sedan på frågorna.

Öppet Klassrum

10	10	10	10	10	10
9	9	9	9	9	9
8	8	8	8	8	8
7	7	7	7	7	7
6	6	6	6	6	6
5	5	5	5	5	5
4	4	4	4	4	4
3	3	3	3	3	3
2	2	2	2	2	2
1	1	1	1	1	1
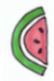	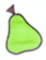	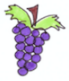	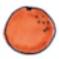	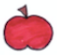	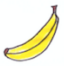

Hur många bananer åt Fanny?

Vilken frukt åt Fanny flest av?

Hur många päron och apelsiner åt Fanny?

Öppet Klassrum